Examen HAVO

2022

tijdvak 2
tijdsduur: 3 uur

wiskunde A

Bij dit examen hoort een uitwerkbijlage.

Dit examen bestaat uit 21 vragen.
Voor dit examen zijn maximaal 76 punten te behalen.
Voor elk vraagnummer staat hoeveel punten met een goed antwoord behaald kunnen worden.

Als bij een vraag een verklaring, uitleg of berekening vereist is, worden aan het antwoord meestal geen punten toegekend als deze verklaring, uitleg of berekening ontbreekt.

Geef niet meer antwoorden (redenen, voorbeelden e.d.) dan er worden gevraagd. Als er bijvoorbeeld twee redenen worden gevraagd en je geeft meer dan twee redenen, dan worden alleen de eerste twee in de beoordeling meegeteld.

HA-1024-a-22-2-o

Beschikbaar gesteld door Stichting Studiebegeleiding Leiden (SSL).
Voor alle eindexamens, zie www.alleexamens.nl. Voor de perfecte voorbereiding op je eindexamen, zie www.sslleiden.nl.

FORMULEBLAD

Vuistregels voor de grootte van het verschil van twee groepen

2×2 kruistabel $\begin{pmatrix} a & b \\ c & d \end{pmatrix}$, met $phi = \dfrac{ad - bc}{\sqrt{(a+b)(a+c)(b+d)(c+d)}}$,
waarin a, b, c en d absolute aantallen zijn.

- als $phi < -0{,}4$ of $phi > 0{,}4$, dan zeggen we “het verschil is groot”,
- als $-0{,}4 \le phi < -0{,}2$ of $0{,}2 < phi \le 0{,}4$, dan zeggen we “het verschil is middelmatig”,
- als $-0{,}2 \le phi \le 0{,}2$, dan zeggen we “het verschil is gering”.

Maximaal verschil in cumulatief percentage ($\max V_{\text{cp}}$)
(met voor beide groepen een steekproefomvang $n > 100$)

- als $\max V_{\text{cp}} > 40$, dan zeggen we “het verschil is groot”,
- als $20 < \max V_{\text{cp}} \le 40$, dan zeggen we “het verschil is middelmatig”,
- als $\max V_{\text{cp}} \le 20$, dan zeggen we “het verschil is gering”.

Effectgrootte $E = \dfrac{\bar{X}_1 - \bar{X}_2}{\frac{1}{2}(S_1 + S_2)}$, met $\bar{X}_1$ en $\bar{X}_2$ de steekproefgemiddelden
($\bar{X}_1 \ge \bar{X}_2$), S_1 en S_2 de steekproefstandaardafwijkingen

- als $E > 0{,}8$, dan zeggen we “het verschil is groot”,
- als $0{,}4 < E \le 0{,}8$, dan zeggen we “het verschil is middelmatig”,
- als $E \le 0{,}4$, dan zeggen we “het verschil is gering”.

Twee boxplots vergelijken

- als de boxen[1)] elkaar niet overlappen, dan zeggen we “het verschil is groot”,
- als de boxen elkaar wel overlappen en een mediaan van een boxplot buiten de box van de andere boxplot ligt, dan zeggen we “het verschil is middelmatig”,
- in alle andere gevallen zeggen we “het verschil is gering”.

noot 1 De ‘box’ is het interval vanaf het eerste kwartiel tot en met het derde kwartiel.

Beschikbaar gesteld door Stichting Studiebegeleiding Leiden (SSL).
Voor alle eindexamens, zie www.alleexamens.nl. Voor de perfecte voorbereiding op je eindexamen, zie www.sslleiden.nl.

Betrouwbaarheidsintervallen

Het 95%-betrouwbaarheidsinterval voor de populatieproportie is $p \pm 2 \cdot \sqrt{\frac{p(1-p)}{n}}$, met p de steekproefproportie en n de steekproefomvang.

Het 95%-betrouwbaarheidsinterval voor het populatiegemiddelde is $\bar{X} \pm 2 \cdot \frac{S}{\sqrt{n}}$, met $\bar{X}$ het steekproefgemiddelde, n de steekproefomvang en S de steekproefstandaardafwijking.

Beschikbaar gesteld door Stichting Studiebegeleiding Leiden (SSL).
Voor alle eindexamens, zie www.alleexamens.nl. Voor de perfecte voorbereiding op je eindexamen, zie www.sslleiden.nl.

Parachutespringen

Bij parachutespringen spring je uit een vliegtuig. Eerst maak je enige tijd een **vrije val**. Tijdens die vrije val is de parachute nog niet geopend. Daarna open je de parachute en land je met een veilige snelheid op de grond.

Bart springt op een hoogte van 4000 meter uit het vliegtuig en maakt dan een vrije val. Na 50 seconden is hij op 1500 meter hoogte en stopt de vrije val, omdat hij dan zijn parachute opent.

3p **1** Bereken de gemiddelde snelheid in km/uur van Bart tijdens zijn vrije val.

Tijdens de vrije val die Bart maakt, wordt hij afgeremd door de lucht. Daarom duurt de vrije val van Bart langer dan een **theoretische vrije val** over dezelfde afstand. Een theoretische vrije val is een val ten gevolge van de zwaartekracht zonder dat de val door de lucht wordt afgeremd. Voor de hoogte van een voorwerp tijdens een theoretische vrije val die begint op een hoogte van 4000 meter geldt de formule:

$$h = 4000 - 4{,}9 \cdot t^2 \qquad \text{(formule 1)}$$

Hierin is h de hoogte van het voorwerp tijdens de theoretische vrije val (in meters) en t de tijd (in seconden) vanaf het moment dat de theoretische vrije val begint.

Er kan berekend worden hoeveel seconden de vrije val van Bart van 4000 meter naar 1500 meter langer duurt dan een theoretische vrije val over dezelfde afstand.

4p **2** Voer deze berekening uit. Geef je antwoord in een geheel aantal seconden.

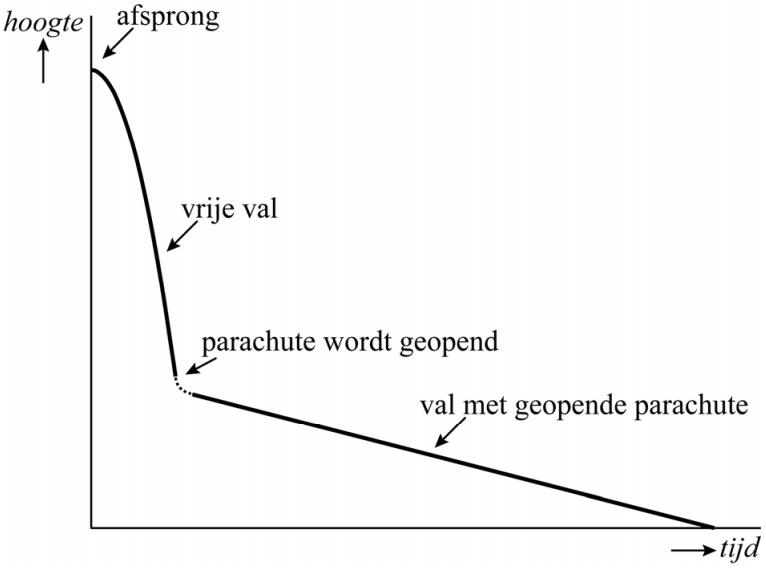

figuur 1

Figuur 1 is een schets van het globale verloop van een parachutesprong. Nadat de parachutist uit het vliegtuig gesprongen is, maakt hij een vrije val. Zodra de parachute geopend is, neemt de snelheid in korte tijd flink af. Daarna wordt een constante valsnelheid bereikt. Dat wil zeggen: tot aan de landing heeft de parachutist dezelfde valsnelheid.

Beschikbaar gesteld door Stichting Studiebegeleiding Leiden (SSL).
Voor alle eindexamens, zie www.alleexamens.nl. Voor de perfecte voorbereiding op je eindexamen, zie www.sslleiden.nl.

De constante valsnelheid op het laatste deel noemen we v (in meters per seconde). Deze snelheid is afhankelijk van de massa m (in kg) van de parachutist (in deze opgave is dat altijd inclusief kleding en parachute) en van de wrijvingscoëfficiënt W van de parachute. Deze wrijvingscoëfficiënt is een getal dat afhangt van onder andere de grootte, de vorm en het materiaal van de parachute. Zo geldt bijvoorbeeld: hoe groter de parachute, hoe groter de wrijvingscoëfficiënt.
Bij een grotere wrijvingscoëfficiënt heb je meer wrijving met de lucht, waardoor je minder snel valt.

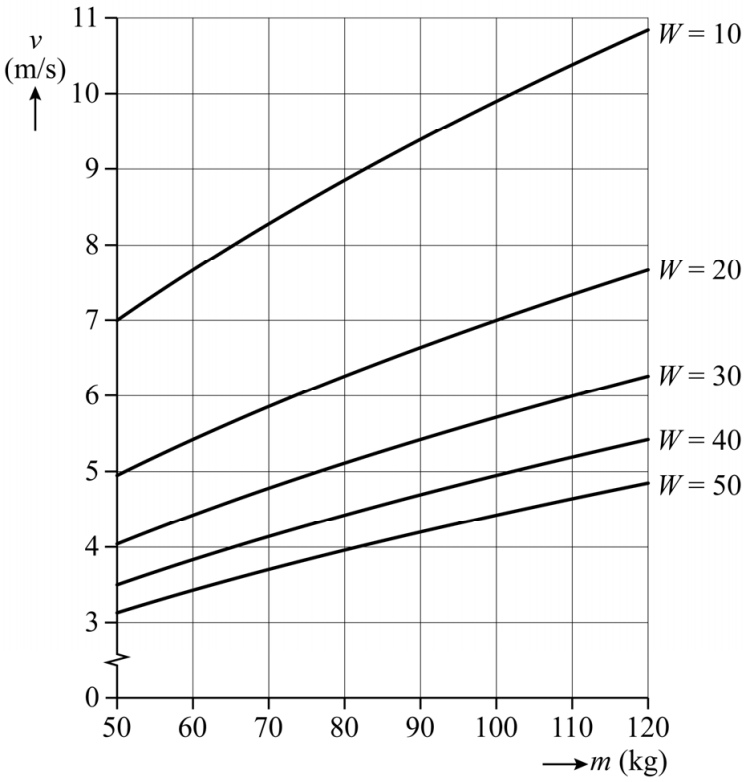

figuur 2

In figuur 2 is voor een aantal waarden van de wrijvingscoëfficiënt W te zien hoe v afhangt van m. Deze figuur staat ook op de uitwerkbijlage.

Beschikbaar gesteld door Stichting Studiebegeleiding Leiden (SSL).
Voor alle eindexamens, zie www.alleexamens.nl. Voor de perfecte voorbereiding op je eindexamen, zie www.sslleiden.nl.

We kijken nu naar parachutisten met een massa van 90 kg die sprongen maken met parachutes met verschillende wrijvingscoëfficiënten W.

3p **3** Onderzoek met behulp van de figuur op de uitwerkbijlage of de constante valsnelheid v van deze personen omgekeerd evenredig is met de wrijvingscoëfficiënt W van de parachutes.

Bij figuur 2 hoort de volgende formule voor de constante valsnelheid:

$$v = 3{,}13 \cdot \sqrt{\frac{m}{W}} \qquad \text{(formule 2)}$$

Hierin is v de constante valsnelheid in meters per seconde, m de massa van de parachutist in kg en W de wrijvingscoëfficiënt van de parachute.

Tina is een parachutist met een massa van 79 kg. De wrijvingscoëfficiënt van haar parachute is 45. Met deze parachute maakt zij een sprong. Precies 34 seconden na de afsprong is zij op 1300 meter hoogte en bereikt zij haar constante valsnelheid. Op dat moment start het laatste gedeelte van haar parachutesprong.

3p **4** Bereken met behulp van formule 2 hoelang haar totale sprong duurt. Geef je antwoord in een geheel aantal seconden.

Beschikbaar gesteld door Stichting Studiebegeleiding Leiden (SSL).
Voor alle eindexamens, zie www.alleexamens.nl. Voor de perfecte voorbereiding op je eindexamen, zie www.sslleiden.nl.

We kijken nu naar één bepaalde parachute met een wrijvingscoëfficiënt van 40. Personen met verschillende massa's kunnen met deze parachute gaan springen. Formule 2 kan dan worden herleid tot de volgende vorm:

$$v = \ldots \cdot \sqrt{m} \qquad \text{(formule 3)}$$

3p **5** Geef deze herleiding. Geef daarbij het getal op de puntjes in twee decimalen.

Beschikbaar gesteld door Stichting Studiebegeleiding Leiden (SSL).
Voor alle eindexamens, zie www.alleexamens.nl. Voor de perfecte voorbereiding op je eindexamen, zie www.sslleiden.nl.

Spoedeisende ritten van ambulances

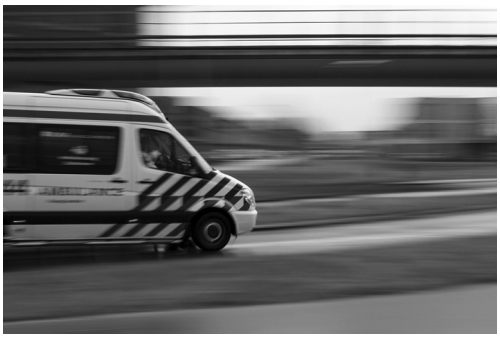

De ambulancezorg is in Nederland per regio georganiseerd. Er zijn 25 regio's. Elke regio heeft zijn eigen Regionale Ambulancevoorziening (RAV). Elke RAV beschikt over een aantal ambulances en een meldkamer.

Wanneer er een melding bij de meldkamer binnenkomt, moet men de mate van urgentie van de melding vaststellen en zorgen voor de inzet van een ambulance: een ambulancerit. De mate van urgentie kan zijn:
- Hoge urgentie: de benodigde zorg is spoedeisend en er is sprake van direct levensgevaar voor de patiënt. We noemen dit een A1-rit.
- Lage urgentie: de benodigde zorg is spoedeisend, maar er is geen direct levensgevaar voor de patiënt. We noemen dit een A2-rit.
- Geen urgentie: de benodigde zorg is niet spoedeisend. We noemen dit een B-rit.

De **responstijd** is de tijd tussen het aannemen van de telefoon in de meldkamer en de aankomst van de ambulance bij de patiënt.

In een rapport over de ambulancezorg in Nederland spelen de volgende vier statistische variabelen een rol:
- regio
- mate van urgentie (van een melding bij de meldkamer)
- aantal ambulanceritten (per jaar per regio)
- responstijd (van een ambulancerit)

Op de uitwerkbijlage staan deze vier variabelen in een tabel.

4p **6** Geef voor elk van de vier variabelen in de tabel op de uitwerkbijlage aan welke soort variabele het betreft. Zet per variabele precies één kruisje.

Beschikbaar gesteld door Stichting Studiebegeleiding Leiden (SSL).
Voor alle eindexamens, zie www.alleexamens.nl. Voor de perfecte voorbereiding op je eindexamen, zie www.sslleiden.nl.

In de rest van de opgave kijken we alleen naar A1-ritten en A2-ritten. Omdat er bij A1-ritten sprake is van direct levensgevaar voor de patiënt, zijn de responstijden van deze ritten over het algemeen korter dan de responstijden van de A2-ritten.

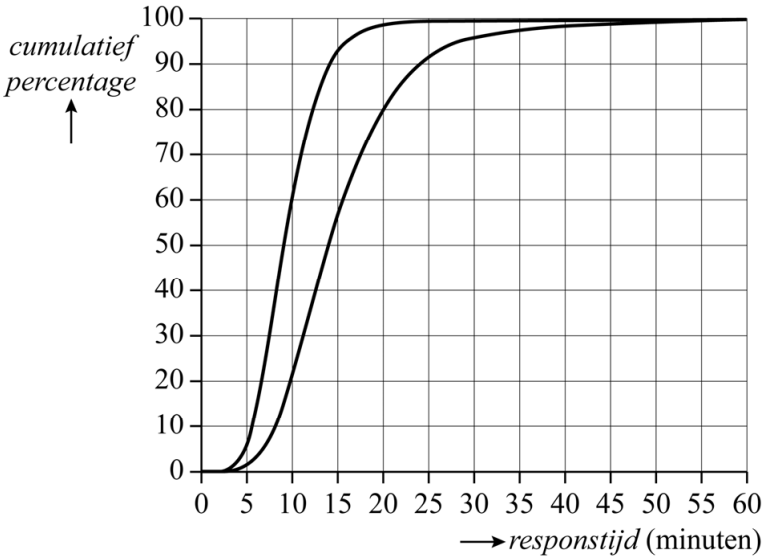

figuur

In de figuur staan de relatieve cumulatieve frequentiepolygonen van de responstijden van de A1-ritten en die van de responstijden van de A2-ritten in 2014. De figuur staat twee keer op de uitwerkbijlage vergroot afgedrukt. In de figuur is niet aangegeven welke polygoon bij de A1-ritten hoort en welke bij de A2-ritten.

3p **7** Bepaal met behulp van de figuur op de uitwerkbijlage de interkwartielafstand van de responstijd van de A1-ritten. Geef hierbij aan welke polygoon je gebruikt hebt en licht je keuze toe.

Het gedeelte van de rechter polygoon waarbij de responstijden tussen 18 en 30 minuten liggen, kan benaderd worden met de grafiek van een formule van de volgende vorm:

$$P = \frac{100}{1 + 27 \cdot a^t}$$

Hierin is P het cumulatieve percentage, t de responstijd in minuten en a een getal.

4p **8** Bepaal de waarde van a. Geef je antwoord in één decimaal. Je kunt hierbij gebruikmaken van de figuur op de uitwerkbijlage.

Beschikbaar gesteld door Stichting Studiebegeleiding Leiden (SSL).
Voor alle eindexamens, zie www.alleexamens.nl. Voor de perfecte voorbereiding op je eindexamen, zie www.sslleiden.nl.

B-papier in een enveloppe

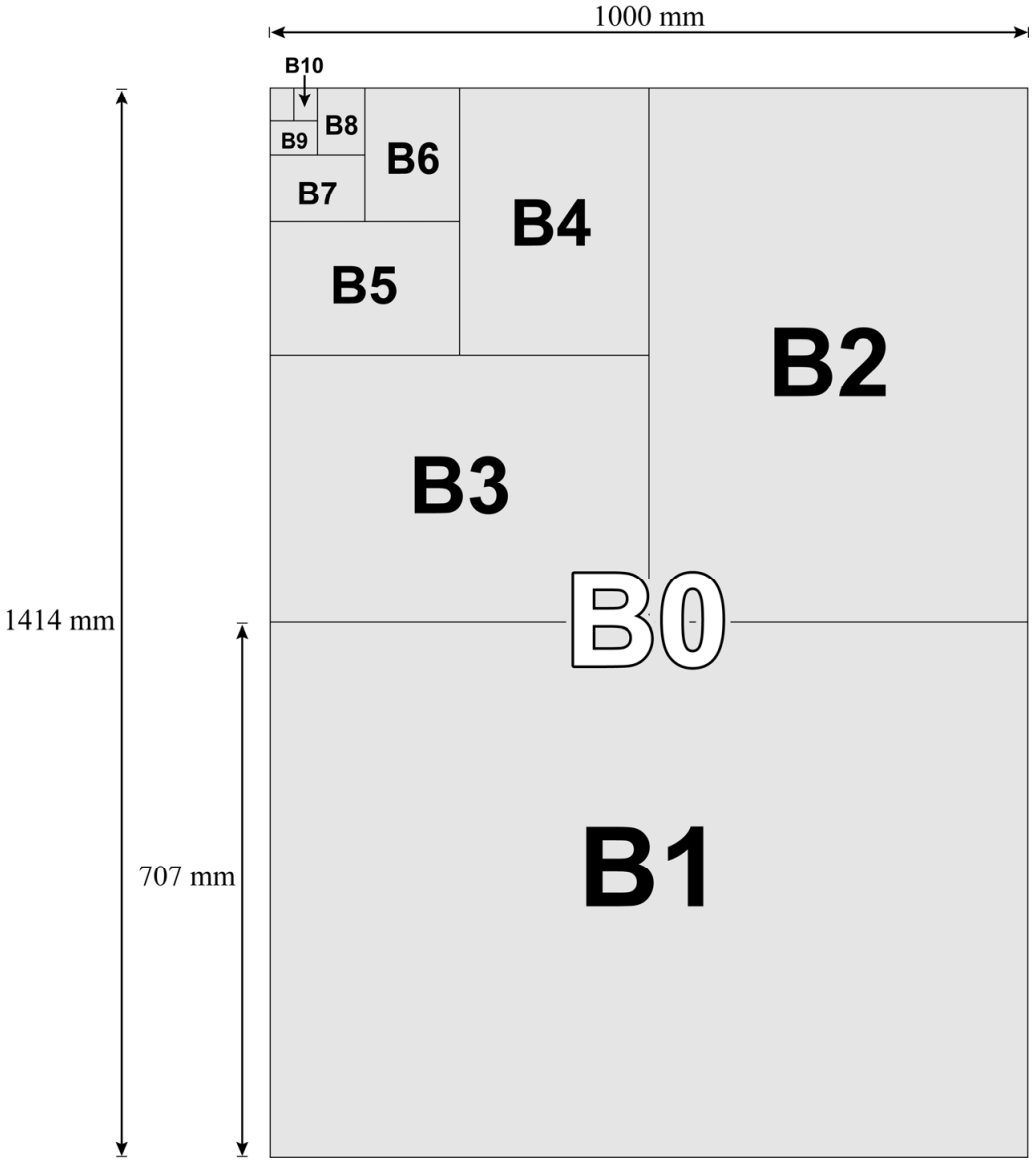

figuur

Papier is er in verschillende soorten en maten. Een internationaal gebruikt formaat is het B-formaat. Bij dit formaat is een vel papier met een breedte van 1000 mm en een hoogte van 1414 mm als basisformaat gekozen. Dit is het zogenaamde B0-formaat. Als een vel papier met B0-formaat gehalveerd wordt, ontstaat een vel papier in B1-formaat, waarvan de afmetingen 707 mm bij 1000 mm zijn. Opnieuw halveren geeft een vel papier in B2-formaat, dat gehalveerd een vel papier in B3-formaat oplevert, enzovoorts. Zie de figuur.

Het kleinste B-formaat dat gebruikt wordt, is het B10-formaat.

3p **9** Bereken de afmetingen van een vel papier in B10-formaat. Geef je antwoord in een geheel aantal mm.

Beschikbaar gesteld door Stichting Studiebegeleiding Leiden (SSL).
Voor alle eindexamens, zie www.alleexamens.nl. Voor de perfecte voorbereiding op je eindexamen, zie www.sslleiden.nl.

In de rest van deze opgave kijken we naar de oppervlakte van papier en enveloppen. Het gaat dan telkens om de oppervlakte van de voorkant. Er geldt: oppervlakte = breedte × hoogte.

De oppervlakte van een vel papier in B4-formaat is 88 375 mm^2. Om zo'n vel papier ongevouwen te versturen is een speciaal formaat enveloppe ontwikkeld, de zogenaamde EB4-enveloppe.

Een enveloppe in EB4-formaat heeft een breedte b van 262 mm en een hoogte h van 371 mm.
De oppervlakte van deze enveloppe is groter dan de oppervlakte van een vel papier in B4-formaat.

3p **10** Bereken hoeveel procent groter. Geef je antwoord in gehele procenten.

Voor enveloppen EBn, waarin n het formaatnummer is, bestaan er formules voor de breedte en de hoogte. Voor de hoogte h in mm geldt de volgende formule:

$$h = 1484 \cdot 2^{-\frac{1}{2}n}$$

3p **11** Beredeneer met deze formule, zonder getallenvoorbeelden te gebruiken of een schets/tekening van de grafiek van h te maken, of de hoogte van de enveloppe kleiner of groter wordt als het formaatnummer groter wordt.

Voor de breedte b in mm van enveloppen EBn, waarin n het formaatnummer is, geldt de volgende formule:

$$b = 1048 \cdot 2^{-\frac{1}{2}n}$$

Hoe groter het formaatnummer, des te kleiner is de breedte van de enveloppe.

3p **12** Bereken vanaf welk formaatnummer de breedte van de enveloppe kleiner is dan 100 mm.

Beschikbaar gesteld door Stichting Studiebegeleiding Leiden (SSL).
Voor alle eindexamens, zie www.alleexamens.nl. Voor de perfecte voorbereiding op je eindexamen, zie www.sslleiden.nl.

Recordtijden van schaatssters

In deze opgave vergelijken we de prestaties van schaatssters, ook al hebben die schaatssters nooit in hetzelfde toernooi geschaatst. Hiervoor maken we gebruik van de persoonlijke recordtijden van schaatssters op zes verschillende afstanden, namelijk de 500, 1000, 1500, 3000, 5000 en 10 000 meter. In deze opgave beperken we ons tot 86 topschaatssters en hun persoonlijke recordtijden zoals die begin 2016 bekend waren.

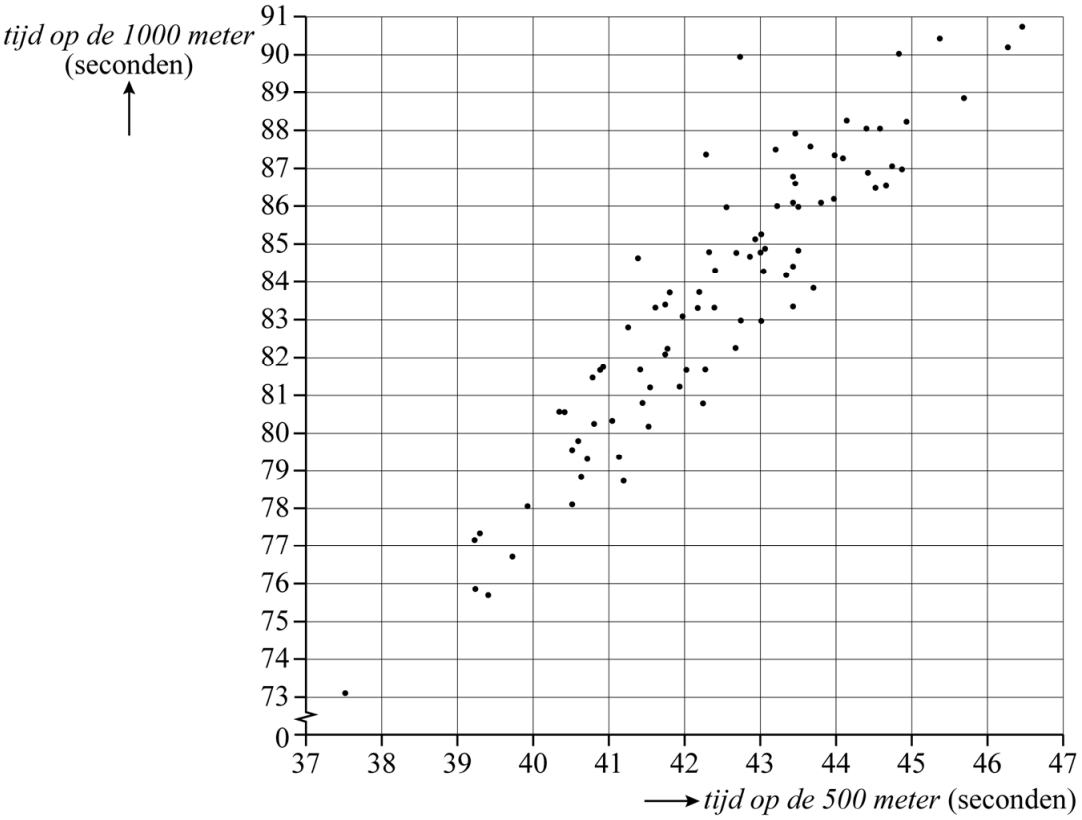

figuur 1

De persoonlijke recordtijden van deze 86 schaatssters op de 500 meter en op de 1000 meter zijn weergegeven in een spreidingsdiagram. Zie figuur 1. Elke stip geeft één schaatsster weer. Deze figuur staat ook twee keer op de uitwerkbijlage.

Bij het spreidingsdiagram worden de volgende uitspraken gedaan over de resultaten van deze 86 schaatssters:

a Meer dan 90% van de schaatssters heeft de 500 meter afgelegd in minder dan 45,0 seconden.

b De mediaan van de tijd op de 1000 meter is ongeveer 81,5 seconden.

c De drie snelste schaatssters op de 500 meter zijn ook de drie snelste schaatssters op de 1000 meter.

6p **13** Onderzoek van elke uitspraak of deze juist is of onjuist. Je kunt gebruikmaken van de figuren op de uitwerkbijlage.

Beschikbaar gesteld door Stichting Studiebegeleiding Leiden (SSL).
Voor alle eindexamens, zie www.alleexamens.nl. Voor de perfecte voorbereiding op je eindexamen, zie www.sslleiden.nl.

Om de tijden op verschillende afstanden met elkaar te kunnen vergelijken, wordt elke tijd omgerekend naar de gemiddelde tijd per 500 meter.
Stel bijvoorbeeld dat een schaatsster 15 minuten en 20,4 seconden over de 10 000 meter doet. Gemiddeld doet zij dan over 500 meter
$\frac{15 \cdot 60 + 20,4}{10\,000} \cdot 500 = 46,02$ seconden.

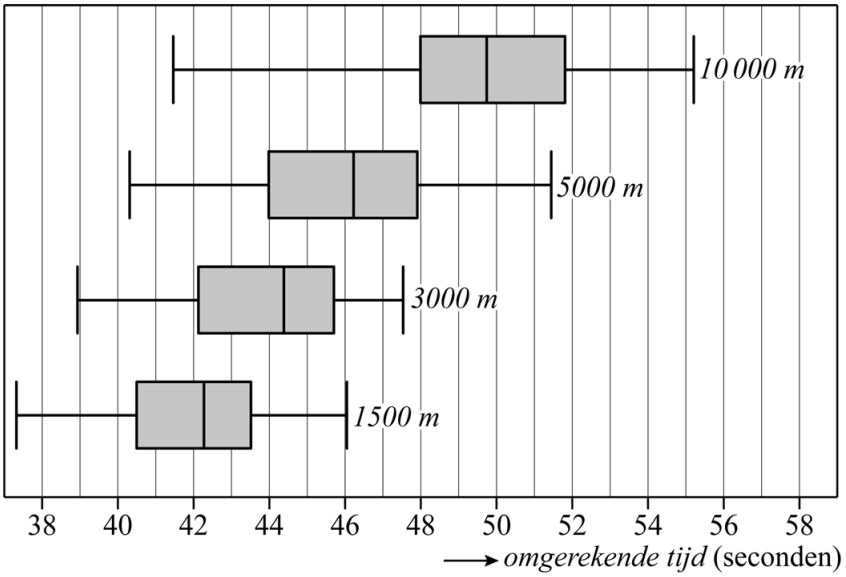

figuur 2 omgerekende tijd (gemiddelde tijd per 500 meter)

Voor de vier langste afstanden worden de persoonlijke recordtijden van alle 86 schaatssters omgerekend naar de gemiddelde tijd per 500 meter. Deze omgerekende tijden zijn weergegeven in boxplots. Zie figuur 2. Deze figuur staat ook op de uitwerkbijlage.

Als je de boxplots onderling vergelijkt, dan kun je met behulp van het formuleblad concluderen dat er een groot verschil is tussen de omgerekende tijden op de 1500 meter en die op de 10 000 meter. Er zijn meer afstanden waarbij er sprake is van een groot verschil.

3p **14** Noem elk tweetal afstanden waarbij er sprake is van een groot verschil tussen de omgerekende tijden. Je kunt hierbij gebruikmaken van de figuur op de uitwerkbijlage. Licht je antwoord toe.

Beschikbaar gesteld door Stichting Studiebegeleiding Leiden (SSL).
Voor alle eindexamens, zie www.alleexamens.nl. Voor de perfecte voorbereiding op je eindexamen, zie www.sslleiden.nl.

In de tabel staan de persoonlijke recordtijden van twee van de 86 schaatssters. Zo zie je dat de persoonlijke recordtijd op de 1000 meter van Martina Sáblíková 1:15,86 is. Zij deed er dus 1 minuut, 15 seconden en 86 honderdsten van een seconde over.

tabel

	Martina Sáblíková	**Caroline Farestveit**
recordtijd op de 500 meter in min:sec	0:39,23	0:44,83
recordtijd op de 1000 meter in min:sec	1:15,86	1:30,03
recordtijd op de 1500 meter in min:sec	1:53,44	2:17,08
recordtijd op de 3000 meter in min:sec	3:55,10	4:42,34
recordtijd op de 5000 meter in min:sec	6:42,66	8:06,64
recordtijd op de 10 000 meter in min:sec	13:48,33	16:54,71

Sáblíková wordt gezien als een van de beste schaatssters ooit. Begin 2016 was zowel haar persoonlijke recordtijd op de 5000 meter als haar persoonlijke recordtijd op de 10 000 meter de beste van de 86 schaatssters.
Met behulp van de tabel, figuur 1 en figuur 2 kun je ook voor andere afstanden onderzoeken of Sáblíková's persoonlijke recordtijden de beste waren van deze 86 schaatssters.

3p **15** Onderzoek dit zowel voor de 500 meter als voor de 1500 meter. Je kunt hierbij gebruikmaken van de figuren op de uitwerkbijlage.

In de tabel staan ook de persoonlijke recordtijden van Caroline Farestveit. Een fan van Farestveit doet de volgende uitspraak: "Als je Farestveit vergelijkt met de 85 andere schaatssters, dan presteert Farestveit beter op de 10 000 meter dan op de 5000 meter."

3p **16** Leg uit dat de uitspraak van de fan juist is.

Beschikbaar gesteld door Stichting Studiebegeleiding Leiden (SSL).
Voor alle eindexamens, zie www.alleexamens.nl. Voor de perfecte voorbereiding op je eindexamen, zie www.sslleiden.nl.

Ga verder op de volgende pagina.

Beschikbaar gesteld door Stichting Studiebegeleiding Leiden (SSL).
Voor alle eindexamens, zie www.alleexamens.nl. Voor de perfecte voorbereiding op je eindexamen, zie www.sslleiden.nl.

Slanke vleugels

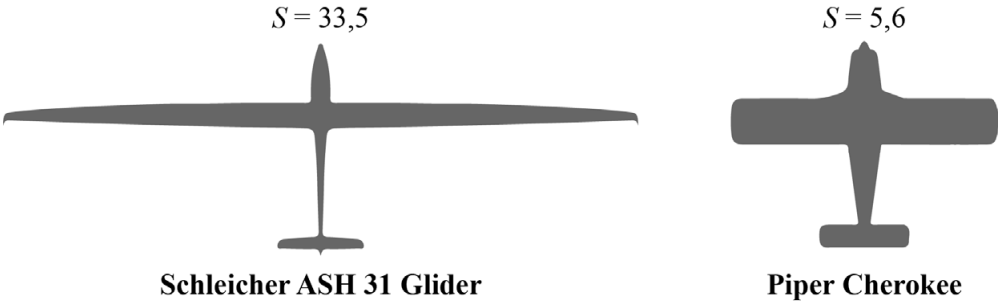

figuur 1

In figuur 1 zie je twee vliegtuigen, de Schleicher ASH 31 Glider en de Piper Cherokee. De **slankheid** van een vliegtuig wordt vaak uitgedrukt in een getal S. In figuur 1 zie je van beide vliegtuigen de bijbehorende waarde van S. De Schleicher heeft een hogere waarde van S, wat wil zeggen dat die slanker is dan de Piper.

S wordt berekend met de volgende formule:

$$S = \frac{w}{b} \qquad \text{(formule 1)}$$

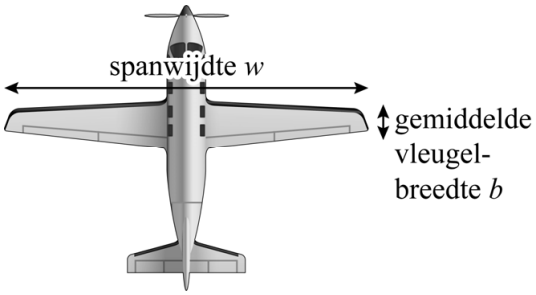

figuur 2

Hierin is w de spanwijdte in meters en b de gemiddelde vleugelbreedte in meters. Zie figuur 2.

In deze opgave berekenen we de vleugeloppervlakte van een vliegtuig met de volgende formule:

$$A = w \cdot b \qquad \text{(formule 2)}$$

Hierin is A de vleugeloppervlakte in m^2, w de spanwijdte in meters en b de gemiddelde vleugelbreedte in meters.

De Schleicher ASH 31 Glider heeft een spanwijdte van 21 meter.

3p **17** Bereken de vleugeloppervlakte van dit vliegtuig. Geef je antwoord in een geheel aantal m^2.

Beschikbaar gesteld door Stichting Studiebegeleiding Leiden (SSL).
Voor alle eindexamens, zie www.alleexamens.nl. Voor de perfecte voorbereiding op je eindexamen, zie www.sslleiden.nl.

Uit formule 2 volgt:

$$b = \frac{A}{w} \qquad \text{(formule 3)}$$

De Piper Cherokee met slankheid 5,6 heeft een vleugeloppervlakte van 15,1 m^2. Door gebruik te maken van formule 1 en formule 3 kun je de spanwijdte van dit vliegtuig berekenen.

4p **18** Bereken de spanwijdte van de Piper Cherokee in meters. Geef je antwoord in één decimaal.

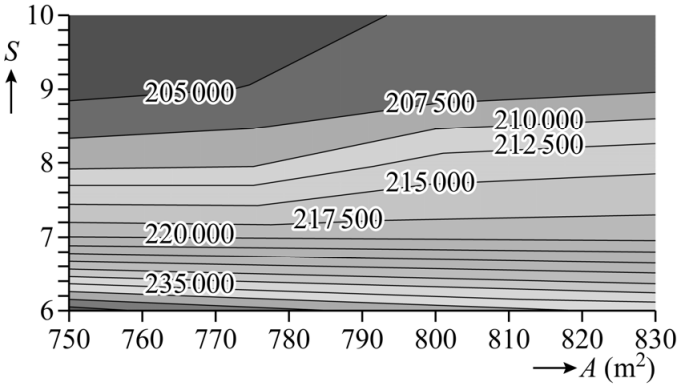

figuur 3

De getallen in figuur 3 geven het brandstofverbruik V (in kg) weer voor een vlucht van 11 000 km afhankelijk van de vleugeloppervlakte A en de slankheid S. Figuur 3 staat vergroot weergegeven op de uitwerkbijlage.

De lijnen die alle punten met gelijk brandstofverbruik met elkaar verbinden, worden **isolijnen** genoemd. Tussen twee opeenvolgende isolijnen zit steeds een verschil van 2500 kg.

In figuur 3 kun je bijvoorbeeld aflezen dat een vliegtuig met een vleugeloppervlakte van 795 m^2 en een slankheid van 8 op een vlucht van 11 000 km 212 500 kg brandstof verbruikt. Mark zegt:
“Als dit vliegtuig 25 m^2 minder vleugeloppervlakte zou hebben en de slankheid zou toenemen tot 9, dan zou dat flink wat brandstof besparen.”

3p **19** Bereken hoeveel kg brandstof dit vliegtuig zo aan brandstof zou kunnen besparen op een vlucht van 11 000 km. Je kunt bij het beantwoorden van deze vraag gebruikmaken van de figuur op de uitwerkbijlage.

Het vergroten van de slankheid van een vliegtuig is de moeite waard: een ontwerper van vliegtuigen kan bij een gegeven vleugeloppervlakte veel toekomstig brandstofverbruik besparen door de slankheid van het vliegtuig groter te maken.

Bekijk in figuur 3 het gebied tussen $S = 6$ en $S = 7$. Op de verticale lijn met $A = 760$ liggen de isolijnen ongeveer even ver van elkaar.
Voor $A = 760$ en S tussen 6 en 7 geldt daarom dat het verband tussen V en S lineair is.

4p **20** Stel een formule op die V uitdrukt in S voor $A = 760$ en S tussen 6 en 7. Je kunt hierbij gebruikmaken van de figuur op de uitwerkbijlage.

Beschikbaar gesteld door Stichting Studiebegeleiding Leiden (SSL).
Voor alle eindexamens, zie www.alleexamens.nl. Voor de perfecte voorbereiding op je eindexamen, zie www.sslleiden.nl.

Woningtekort

In het rapport ‘Cijfers over wonen en bouwen 2016’ van het Ministerie van Binnenlandse Zaken staan voorspellingen van de **woningbehoefte** en de **woningvoorraad** in Nederland.

Volgens deze voorspellingen zal in 2025 de woningbehoefte gelijk zijn aan 8 334 000 woningen.
De woningvoorraad is in 2025 gelijk aan 8 148 000 woningen.

Er is in 2025 dus een woningtekort van 186 000 woningen. Als je berekent hoe groot dit tekort is als percentage van de woningvoorraad, dan krijg je het **relatieve woningtekort**. In 2025 is dit gelijk aan 2,3%, want:

$$\frac{8334000-8148000}{8148000}\cdot 100\% = 2{,}3\%$$

In de tabel zie je ook voorspellingen voor het jaar 2030.

tabel

	2025	**2030**
woningbehoefte	8 334 000	8 511 000
woningvoorraad	8 148 000	8 335 000
woningtekort	186 000	176 000
relatieve woningtekort	2,3%	2,1%

Veronderstel dat men het woningtekort wil terugdringen, zodat in het jaar 2040 het relatieve woningtekort 1% is.

Neem het volgende aan:
- De woningbehoefte groeit van 2025 tot 2030 jaarlijks met een vast percentage. Na 2030 blijft dit met hetzelfde percentage doorgroeien.
- De woningvoorraad neemt vanaf 2030 toe met een constant aantal woningen per jaar.

8p **21** Bereken met welk constant aantal woningen per jaar de woningvoorraad vanaf 2030 moet toenemen zodat het relatieve woningtekort in 2040 gelijk is aan 1%. Geef je antwoord in gehele duizendtallen.

Bronvermelding
Een opsomming van de in dit examen gebruikte bronnen, zoals teksten en afbeeldingen, is te vinden in het bij dit examen behorende correctievoorschrift, dat na afloop van het examen wordt gepubliceerd.

Beschikbaar gesteld door Stichting Studiebegeleiding Leiden (SSL).
Voor alle eindexamens, zie www.alleexamens.nl. Voor de perfecte voorbereiding op je eindexamen, zie www.sslleiden.nl.